Може да разгледате отговорите тук.

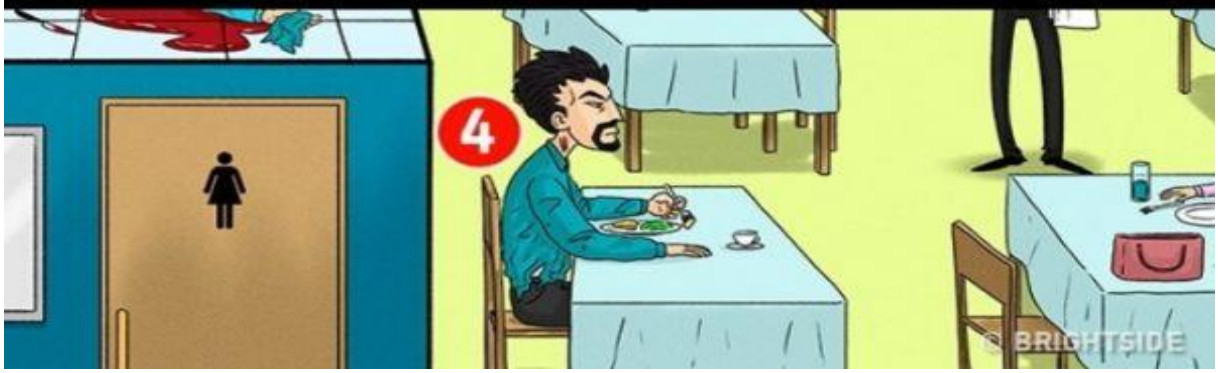

Номер 4. Той е най-близо до тоалетната и изглежда много напрегнат. Ножът на масата липсва, намира се до жертвата. Ризата му е раздърпана, част от нея е в ръката на починалата жена. Вижда се драскотина от нокти по врата на мъжа.

Трябва да се впише цифрата 3.

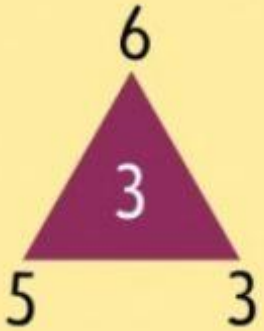

За да получите отговора, трябва от горната цифра да извадите долната лява цифра. Полученият резултат се умножава с цифрата в долния десен ъгъл. Числото се вписва по средата на триъгълника.

Часовникът отляво е играчка. Стрелката за минутите е прекалено дълга и не може да се движи свободно по циферблата.

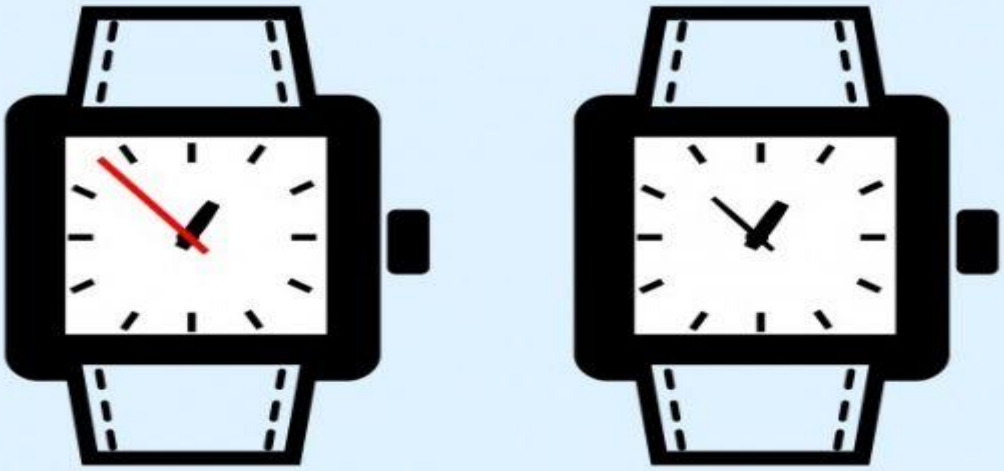

Ето как можете да свършите тази задача.

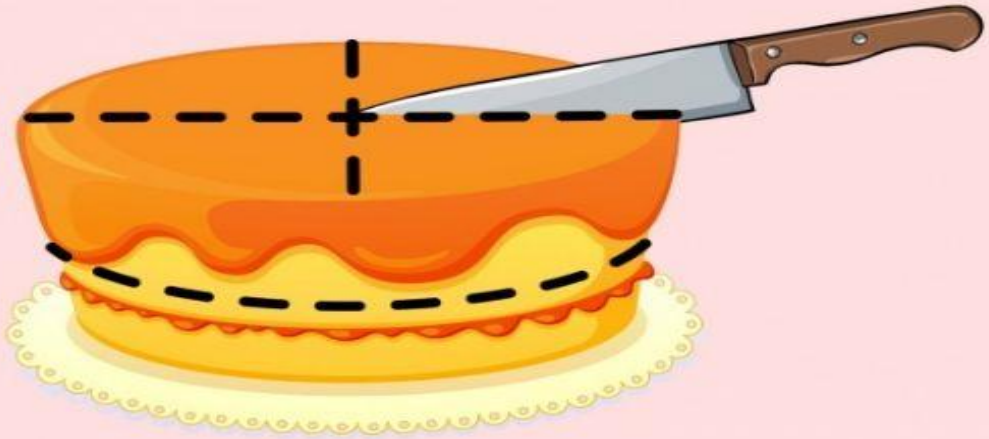

Трябва да изсипете втората пълна чаша във втората празна чаша. Ще получите празна, пълна, празна, пълна, празна, пълна.

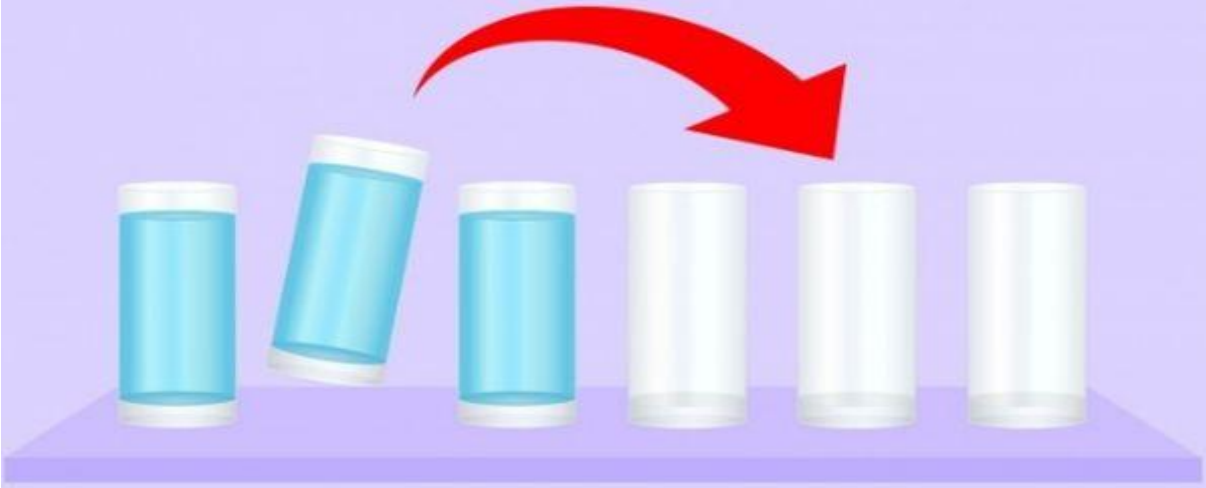

Общо 9.

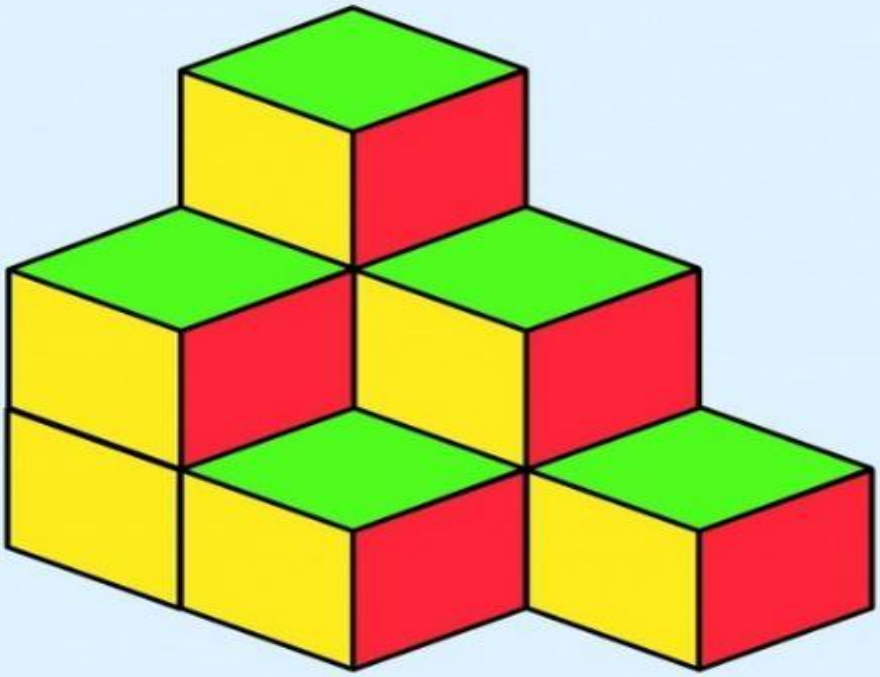

Тук има три варианта.

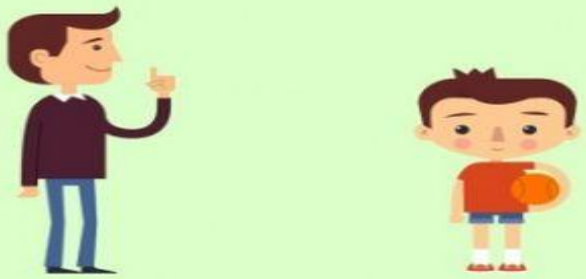

60	6
42	24
51	15

Трябва да се впише буквата R, защото това е схема на скоростните предавки на автомобил с ръчна скоростна кутия.

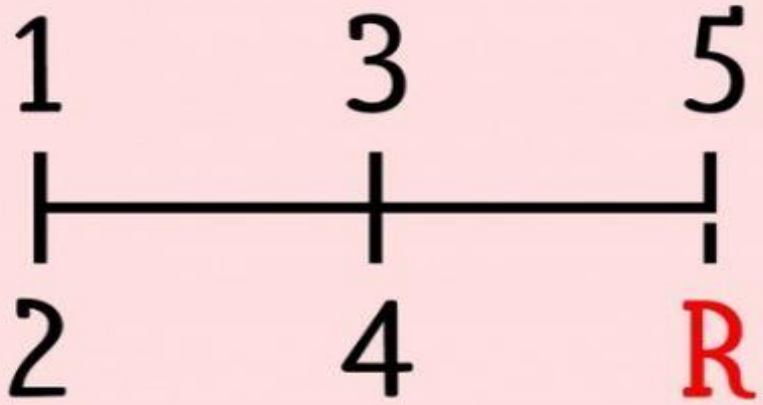

$$123 - 45 - 67 + 89 = 100$$

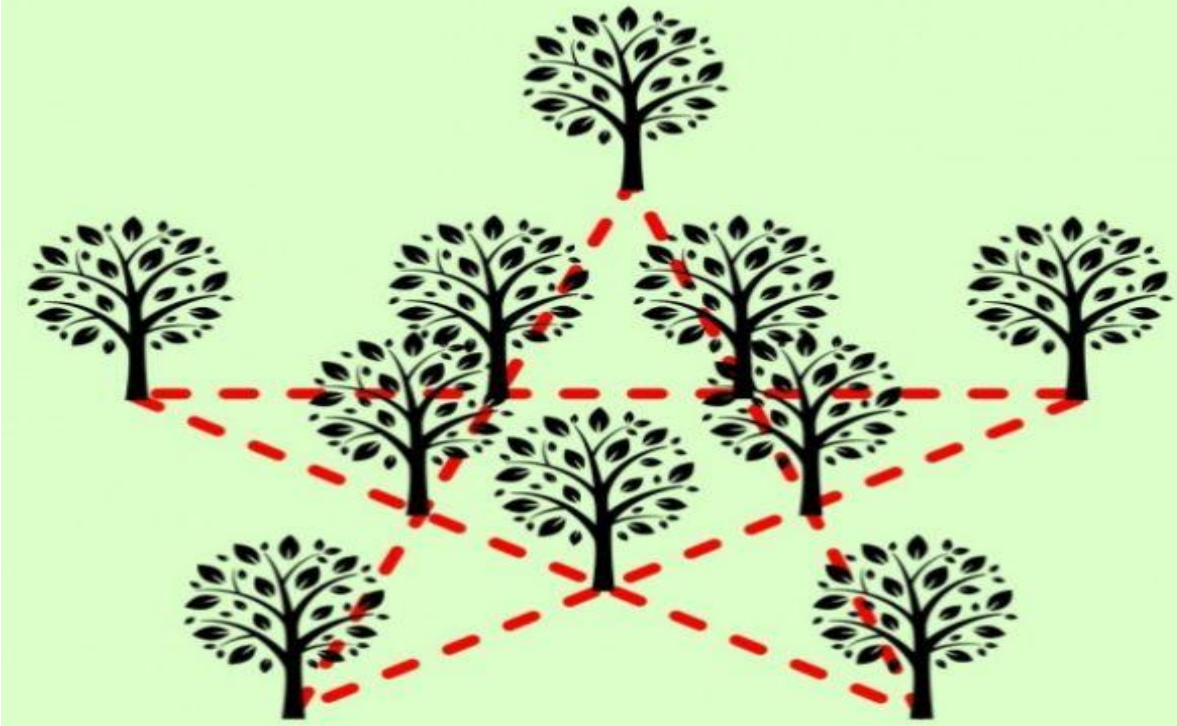

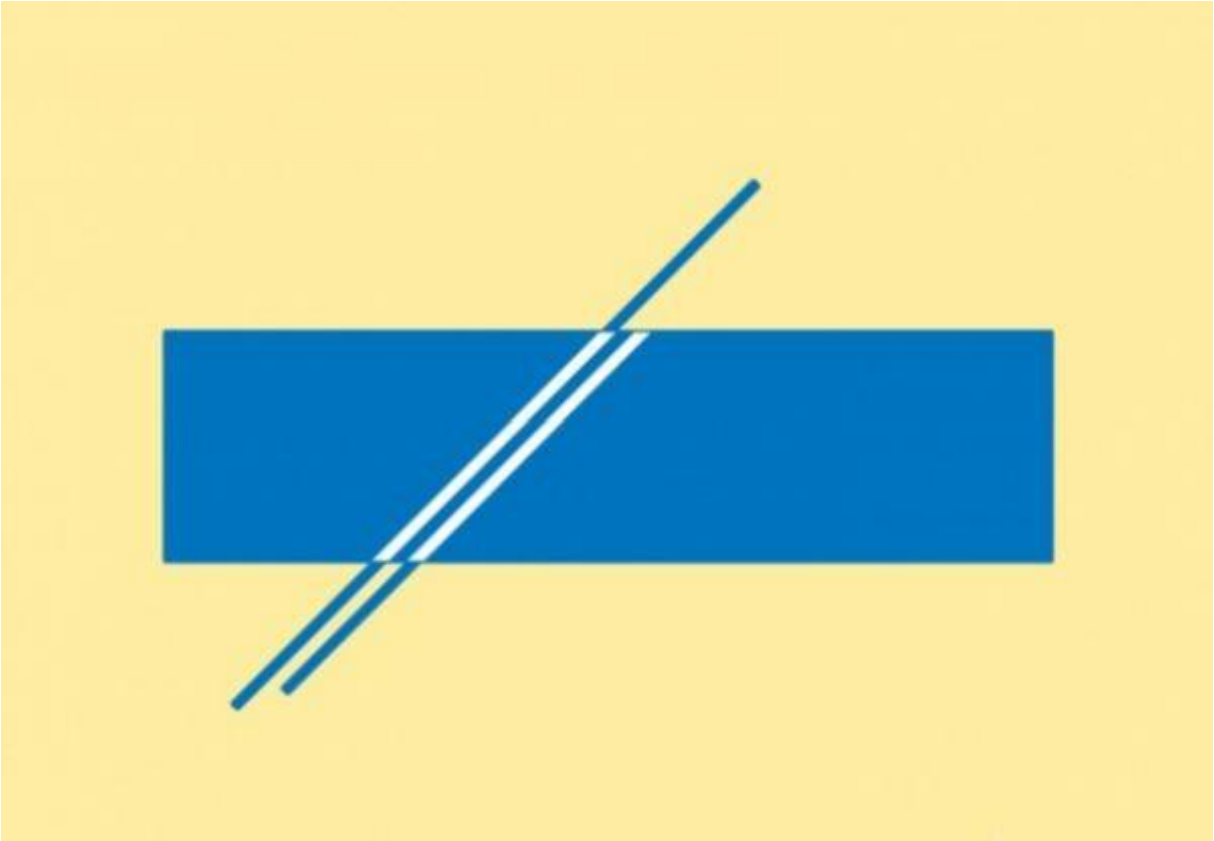

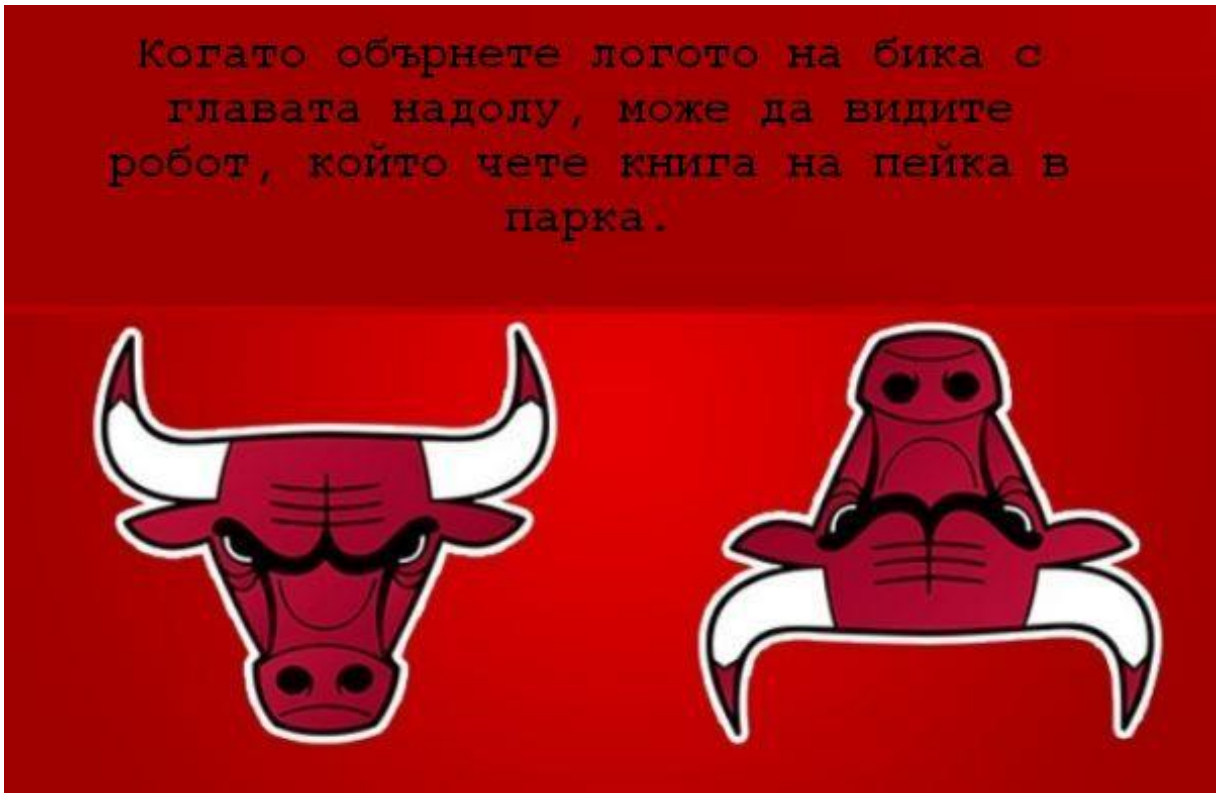
Когато обърнете логото на бика с главата надолу, може да видите робот, който чете книга на пейка в парка.